のこりはいくつのプリント

なまえ

1

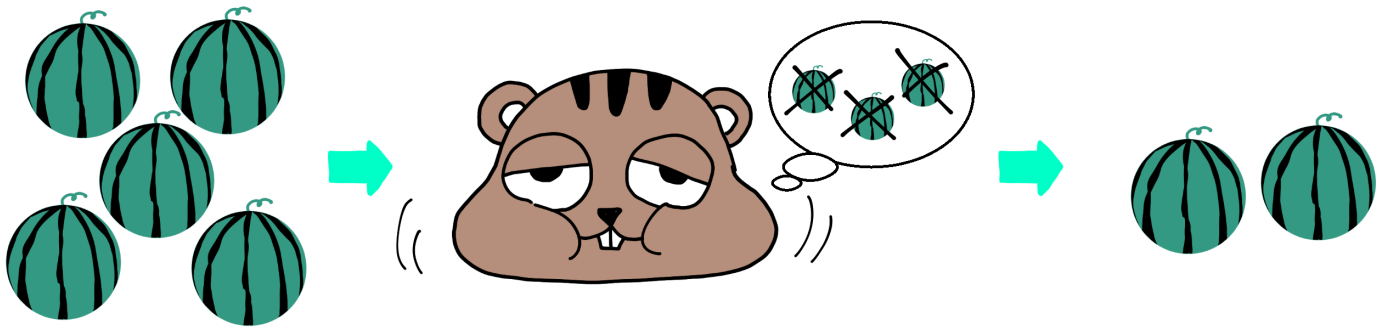

5こあるスイカを 3こ食べました。残りは 何こでしょう。

しき 5 − 3 ＝ 2

こたえ 2 こ

2

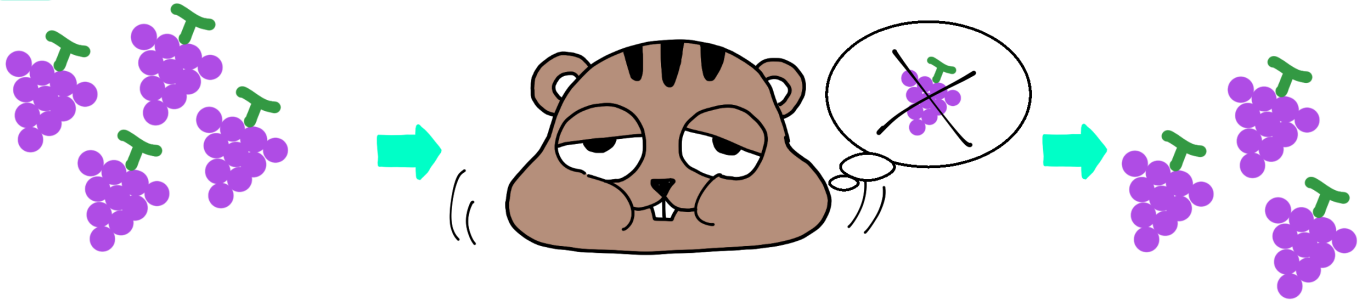

4こあるブドウを 1こ食べました。残りは 何こでしょう。

しき 4 − 1 ＝ 3

こたえ 3 こ

3

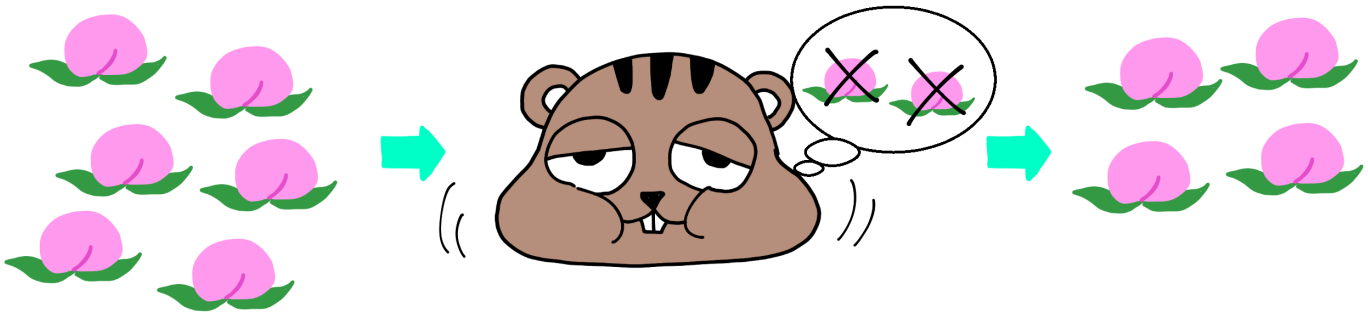

6こあるモモを 2こ食べました。残りは 何こでしょう。

しき 6 − 2 ＝ 4

こたえ 4 こ

のうトレキッズ
https://noutorekids.net